INS LA RIBERA	Nom: Data: Recuperació 2ª Avaluació	4t ESO Biologia i geologia Nota

1. Llegeix les de la pàgina 33 i fes un esquema dels diferents fonts d'energia de la dinàmica de la terra.

2. Explica quina és la diferència fonamental entre la dinàmica interna i la dinàmica externa de la Terra.

3. Fes un quadre resum del cicle geològic extern

4.- Activitat 8 de la pagina 53

5.- Pàgina 66

Activitat 1.-

Activitat 2.-

Activitat 3.

Activitat 4.-

Activitat 5.-

6. Pàgina 67

Activitat 6.-

Activitat 7.-

Activitat 8.-

Activitat 9.-

Activitat 10.-

Activitat 11.-

11.- Pàgina 79

Activitat 1.-

Activitat 2.-

Activitat 3.-

Activitat 4.-

Activitat 5.-