NOM:

RAONAMENT LÒGIC

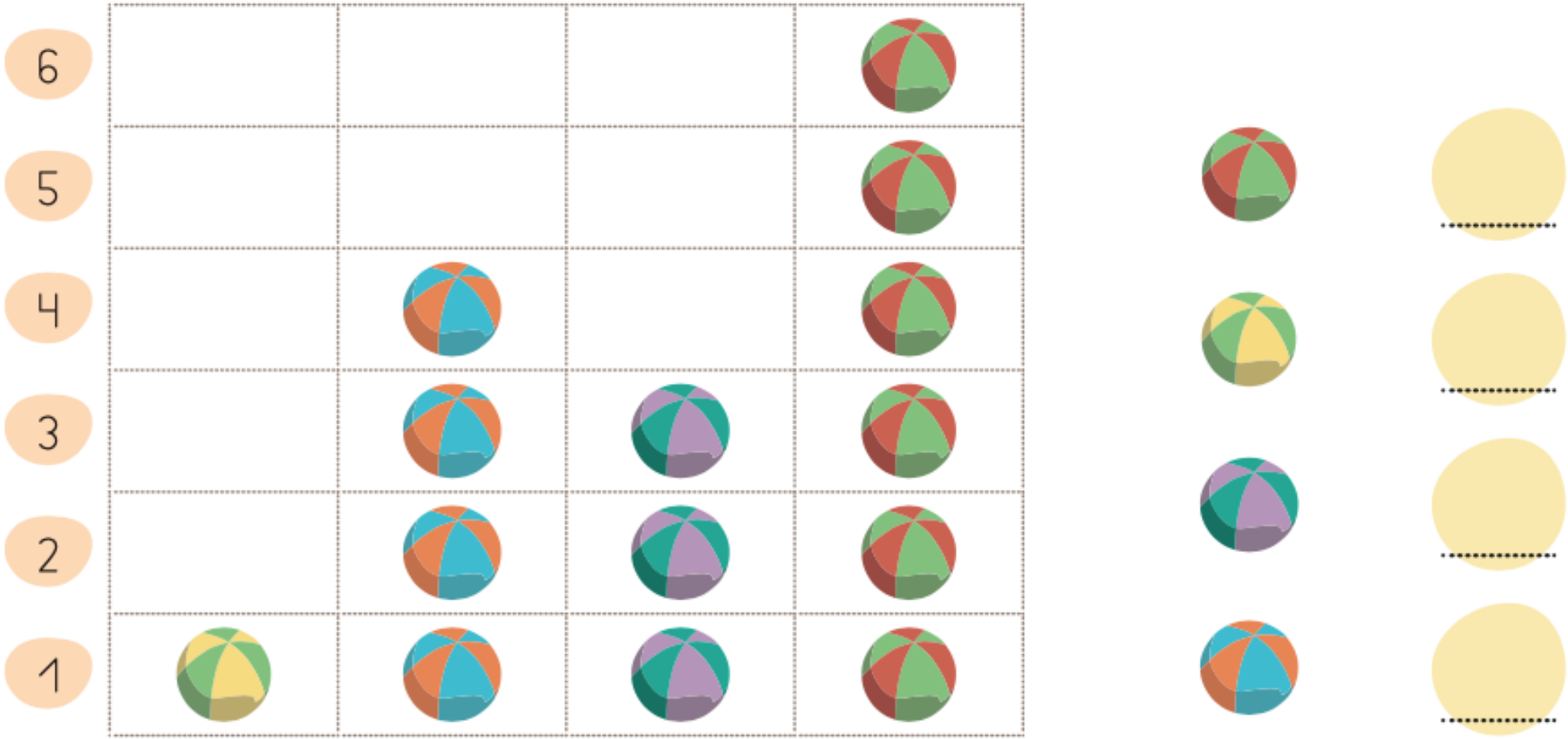

ESCRIU QUANTES PILOTES HI HA A CADA COLUMNA. RECORDA COM FUNCIONA UNA GRÀFICA, LA INFORMACIÓ LA PODEM OBTENIR MIRANT BÉ LA GRAELLA…