MÚSICA

Equivalències rítmiques

1.

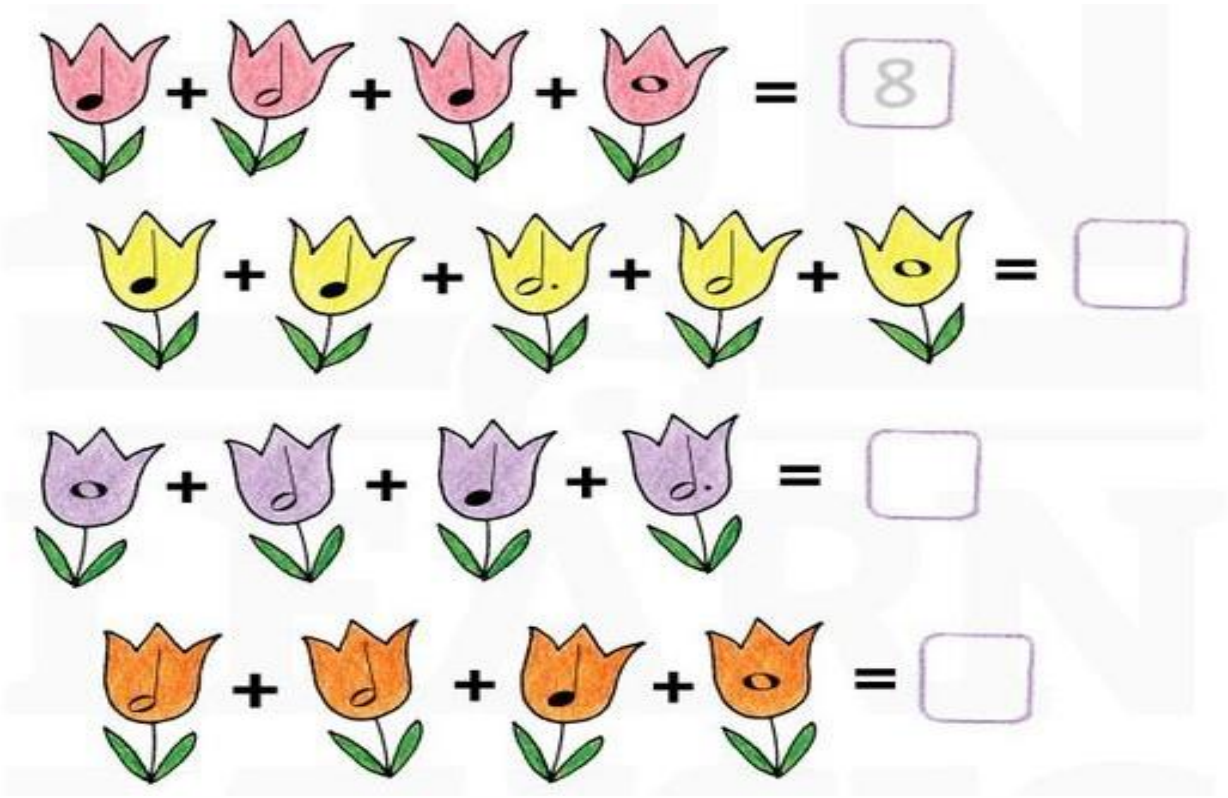

Suma els valors rítmics i posa el resultat a dins el requadre. Fixa't en l'exemple.

2.

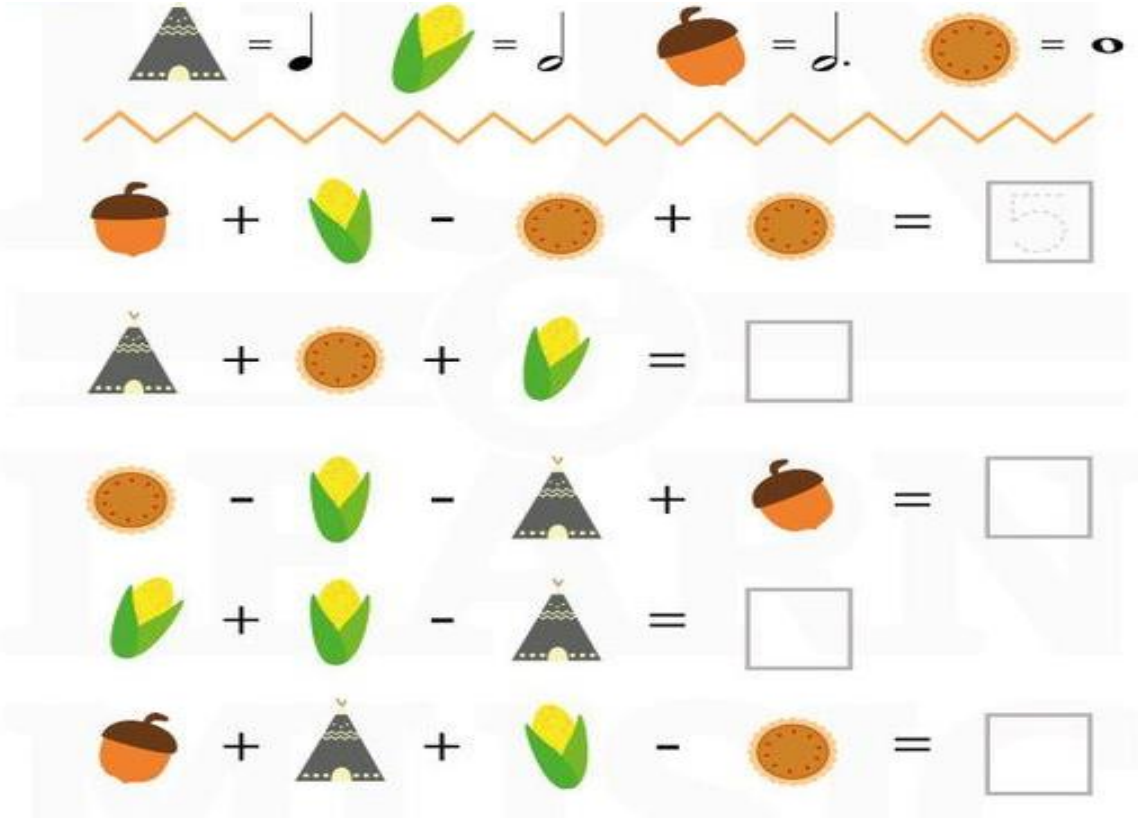

Cada imatge correspon a un valor. Fixa't en les combinacions i descobriràs quin nombre has de posar al requadre.