Practiquem amb el rellotge després de mirar el vídeo...

QUINA HORA ÉS?

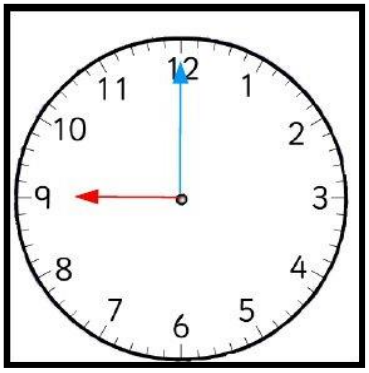

Són les 6 en punt.

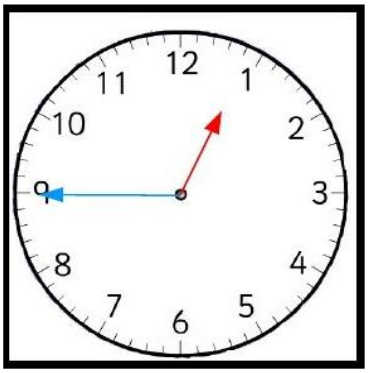

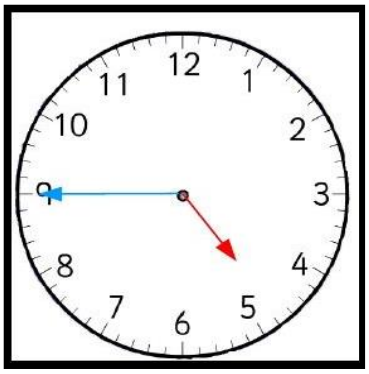

Són les 9 en punt.

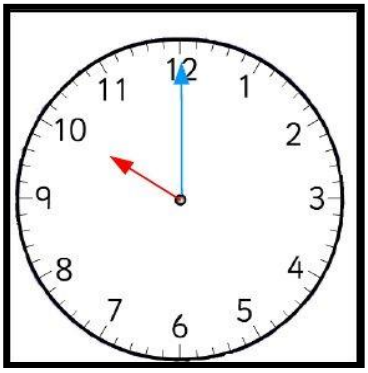

Són les 4 en punt.

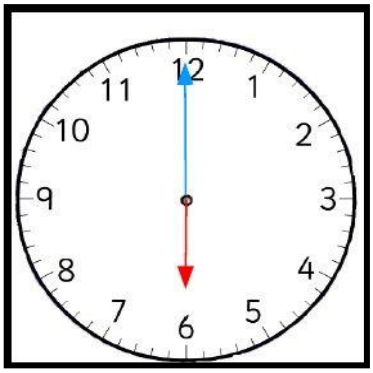

Són les 10 en punt.

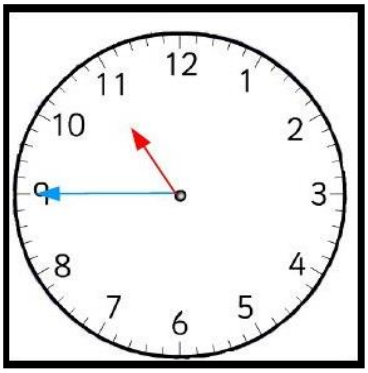

Hi ha una hora que no està a cap rellotge...

Saps quina és?.....

Les hores en punt

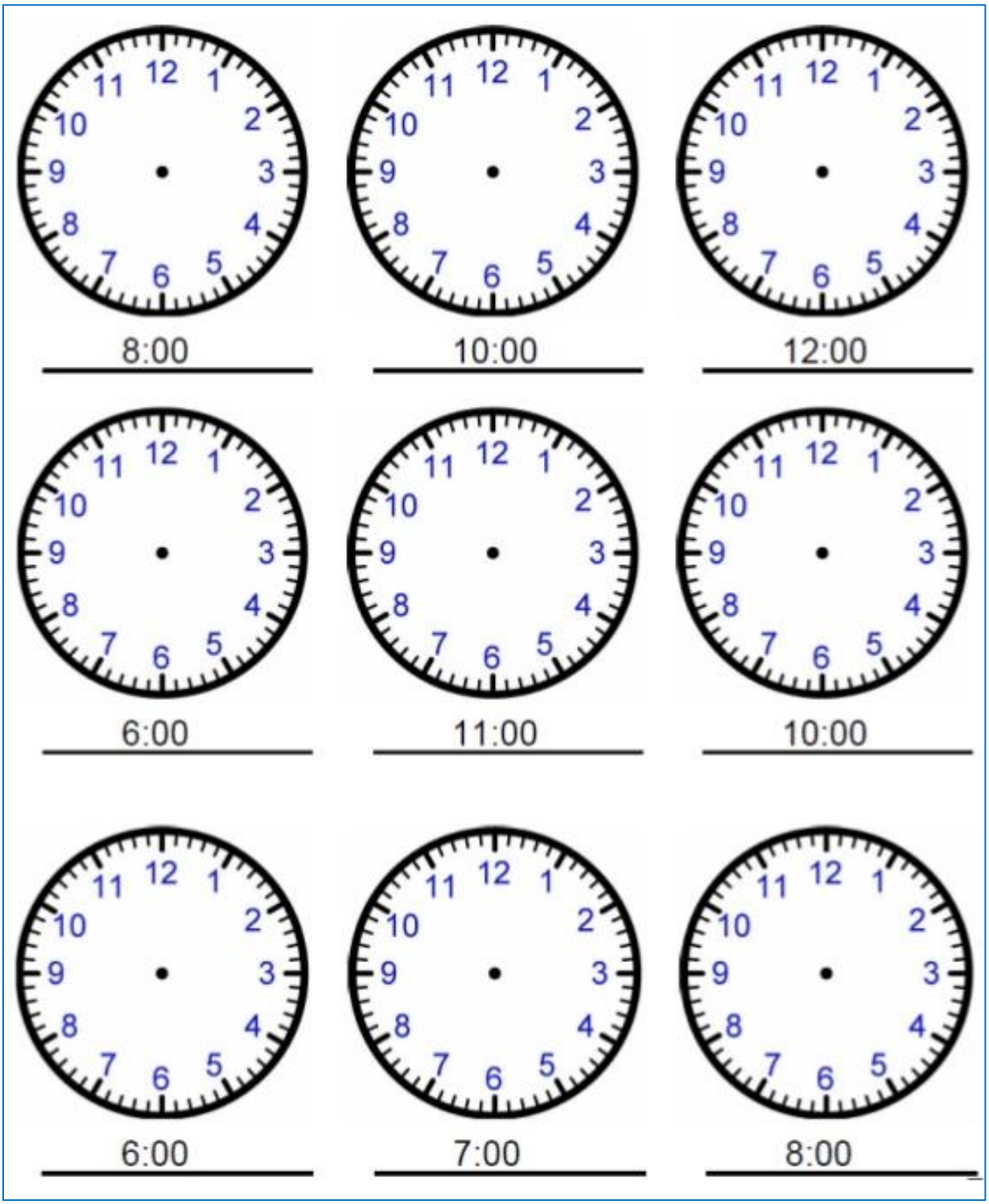

Dibuixa les busques segons l'hora que sigui, recorda
la petita ha de marcar l'hora
i la gran que és l'hora en punt!