TENIM MOLTES MANERES D'ACONSEGUIR UN MATEIX RESULTAT, PENSA'N TRES PER CADA CASETA! POTS FER SERVIR LA SUMA I LA RESTA.

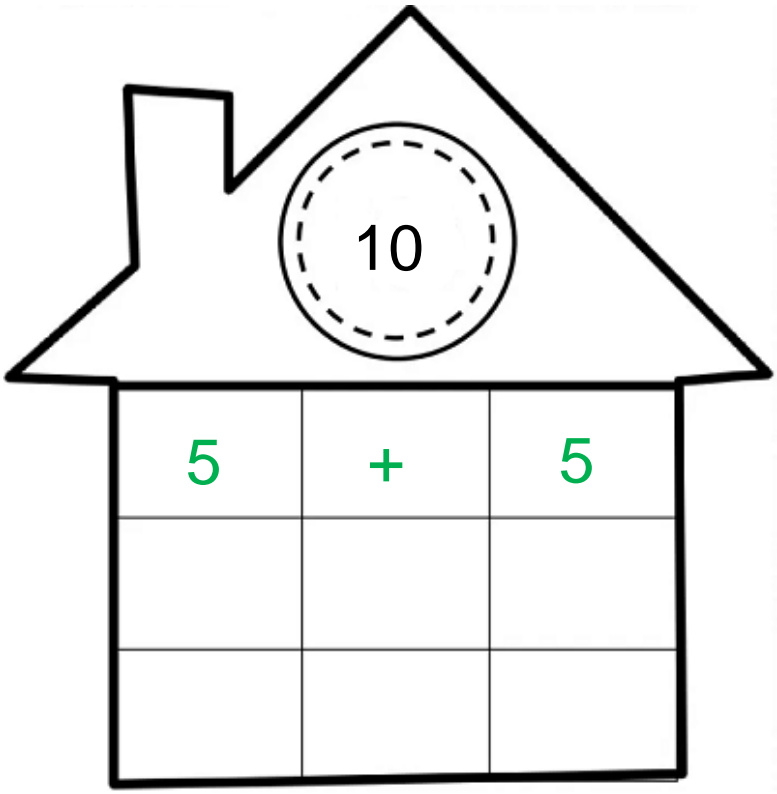

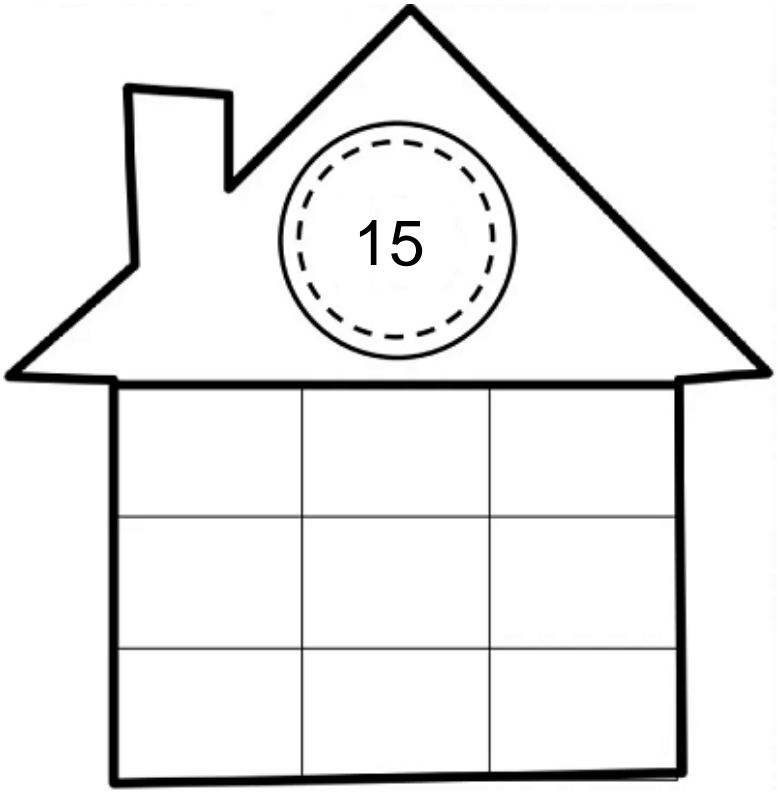

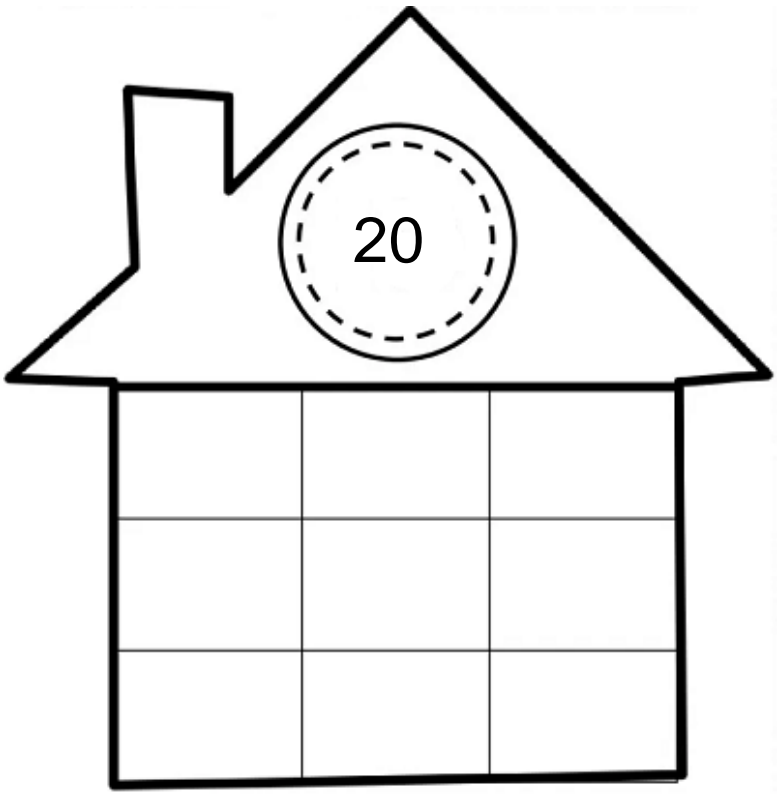
20

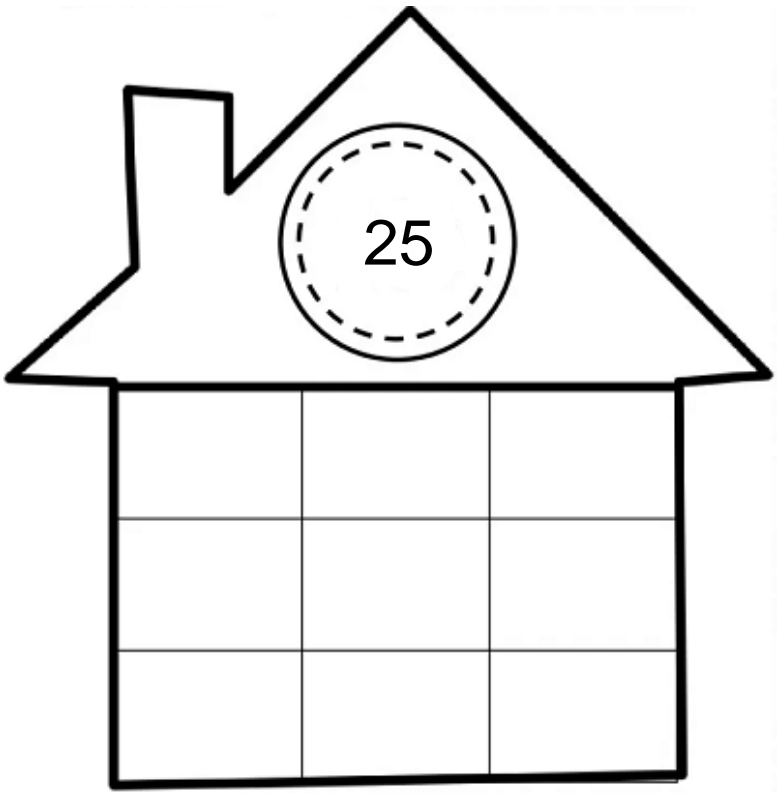
25

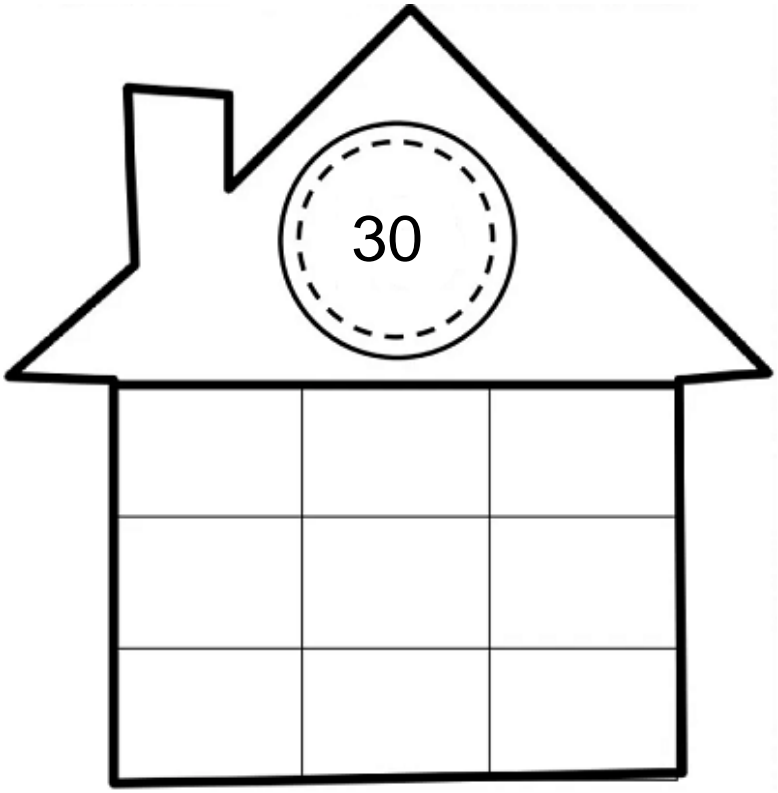
30

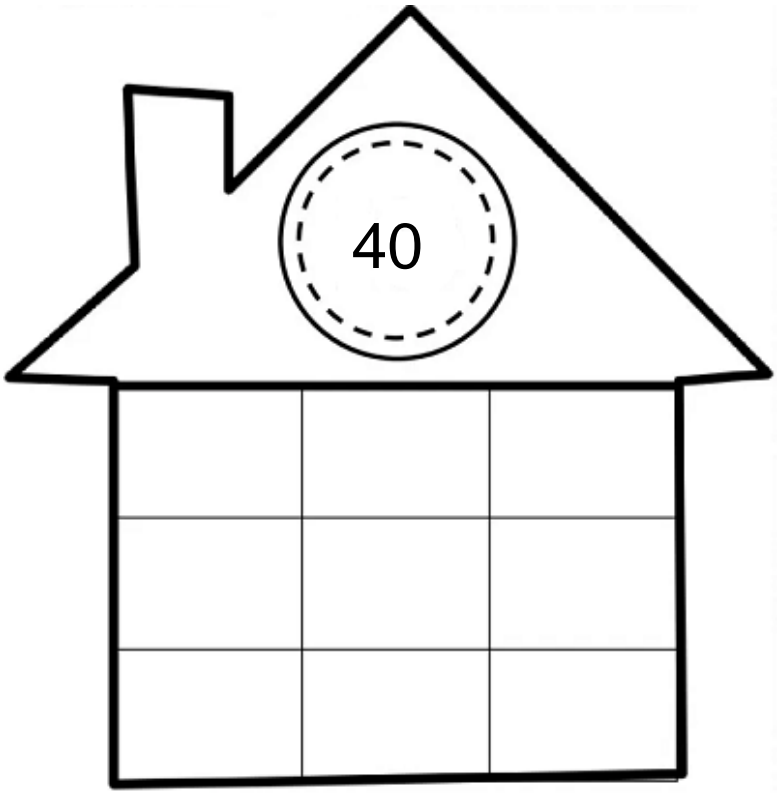
40

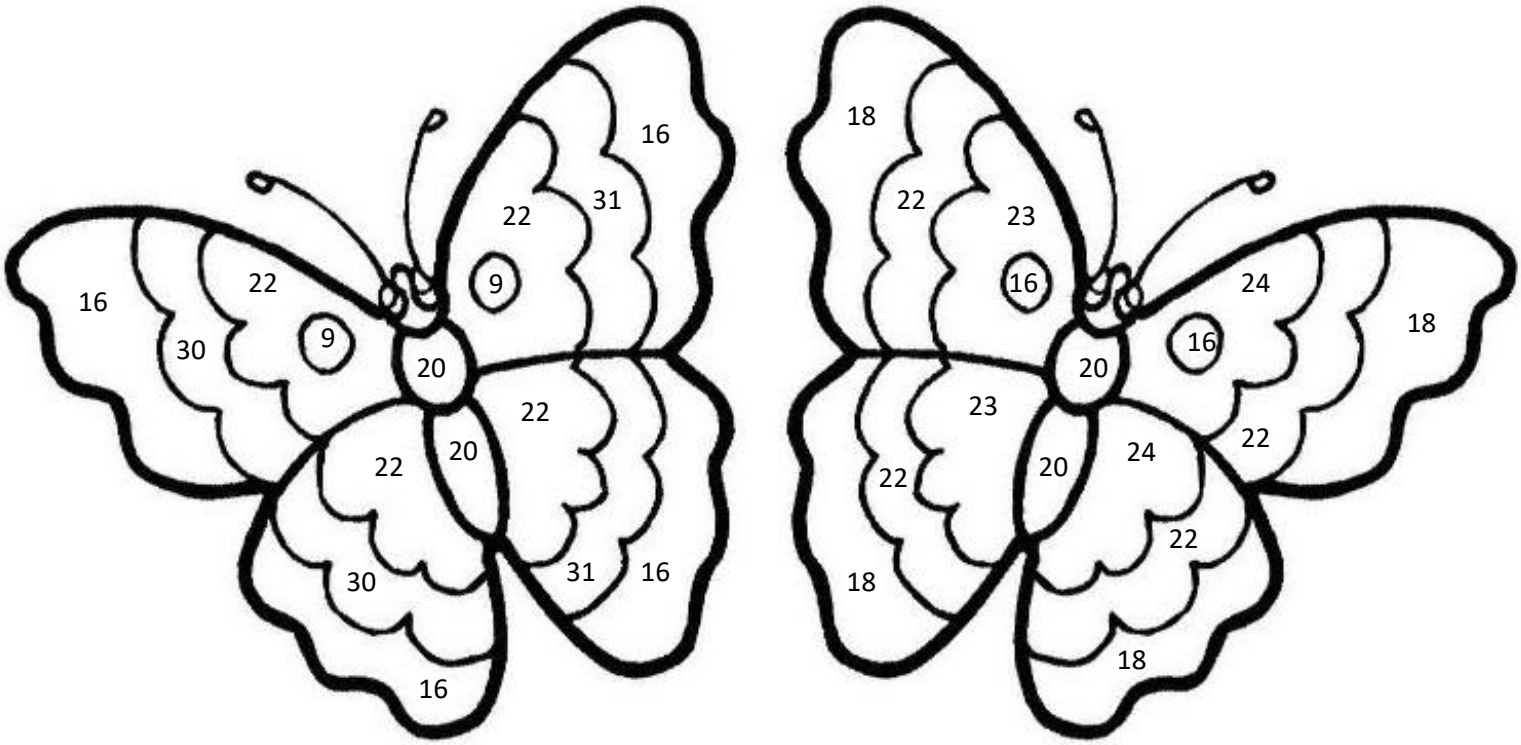

PINTA AMB ELS RESULTATS QUE ET SURTIN.

GROC	VERMELL	MARRÓ
5 + 4 =	10 + 6 =	17 + 3 =
11 + 7 =	13 + 3 =	29 - 9 =

BLAU	VERD	LILA
15 + 7 =	25 + 5 =	18 + 6 =
11 + 11 =	20 + 11 =	12 + 11 =

QUANTES DESENES I QUANTES UNITATS?

13 → ☐ DESENES ☐ UNITATS

86 → ☐ DESENES ☐ UNITATS

64 → ☐ DESENES ☐ UNITATS

29 → ☐ DESENES ☐ UNITATS

71 → ☐ DESENES ☐ UNITATS

92 → ☐ DESENES ☐ UNITATS

38 → ☐ DESENES ☐ UNITATS

43 → ☐ DESENES ☐ UNITATS

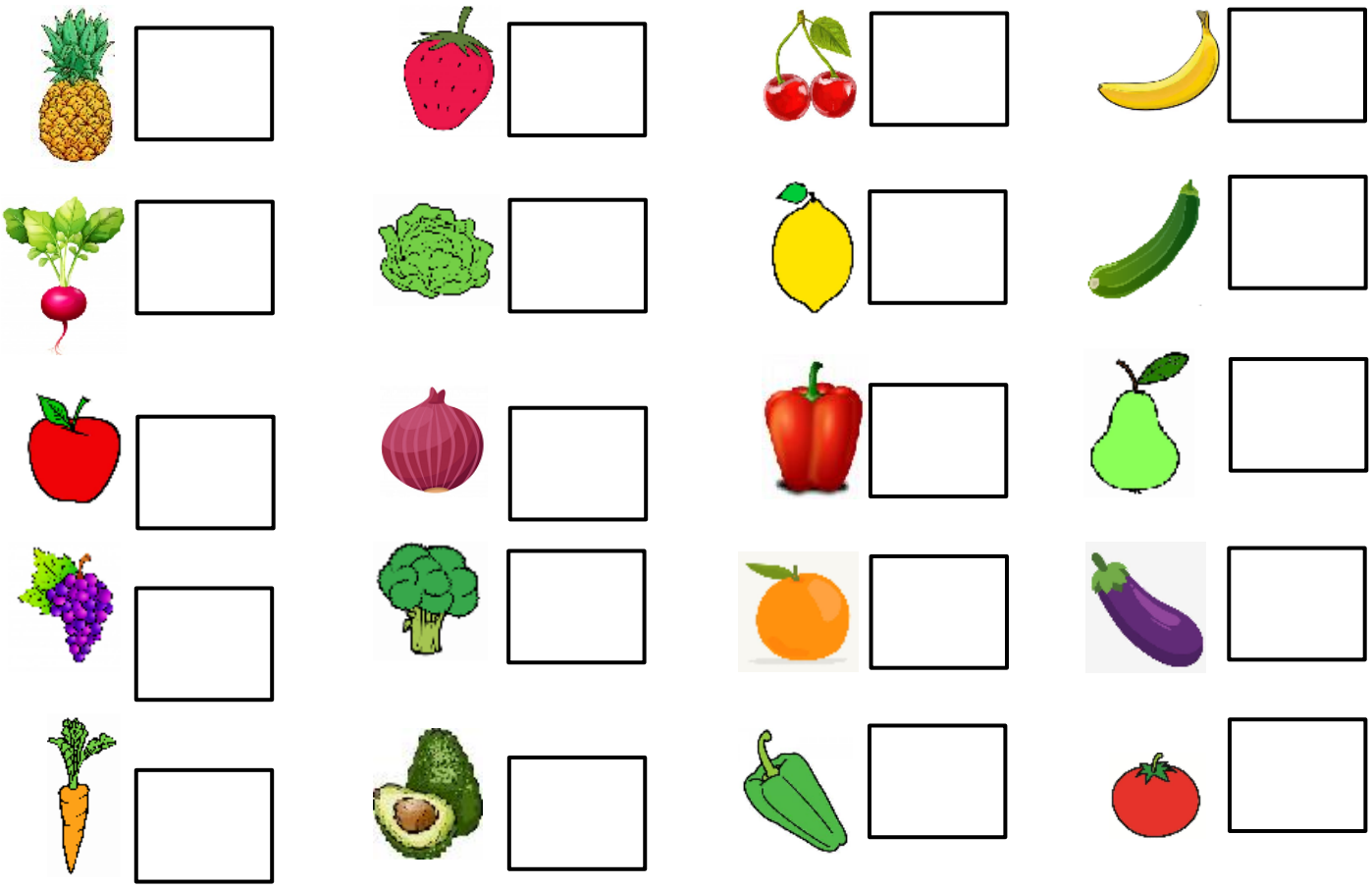

ESCRIU A SOTA EL NÚMERO QUE CORRESPÒN A CADA FRUITA O VERDURA.

50		52		54		56	57		59
	61	62	63		65	66		68	69
	71		73	74	75		77	78	
80		82		84	85	86			89
90		92	93			96		98	